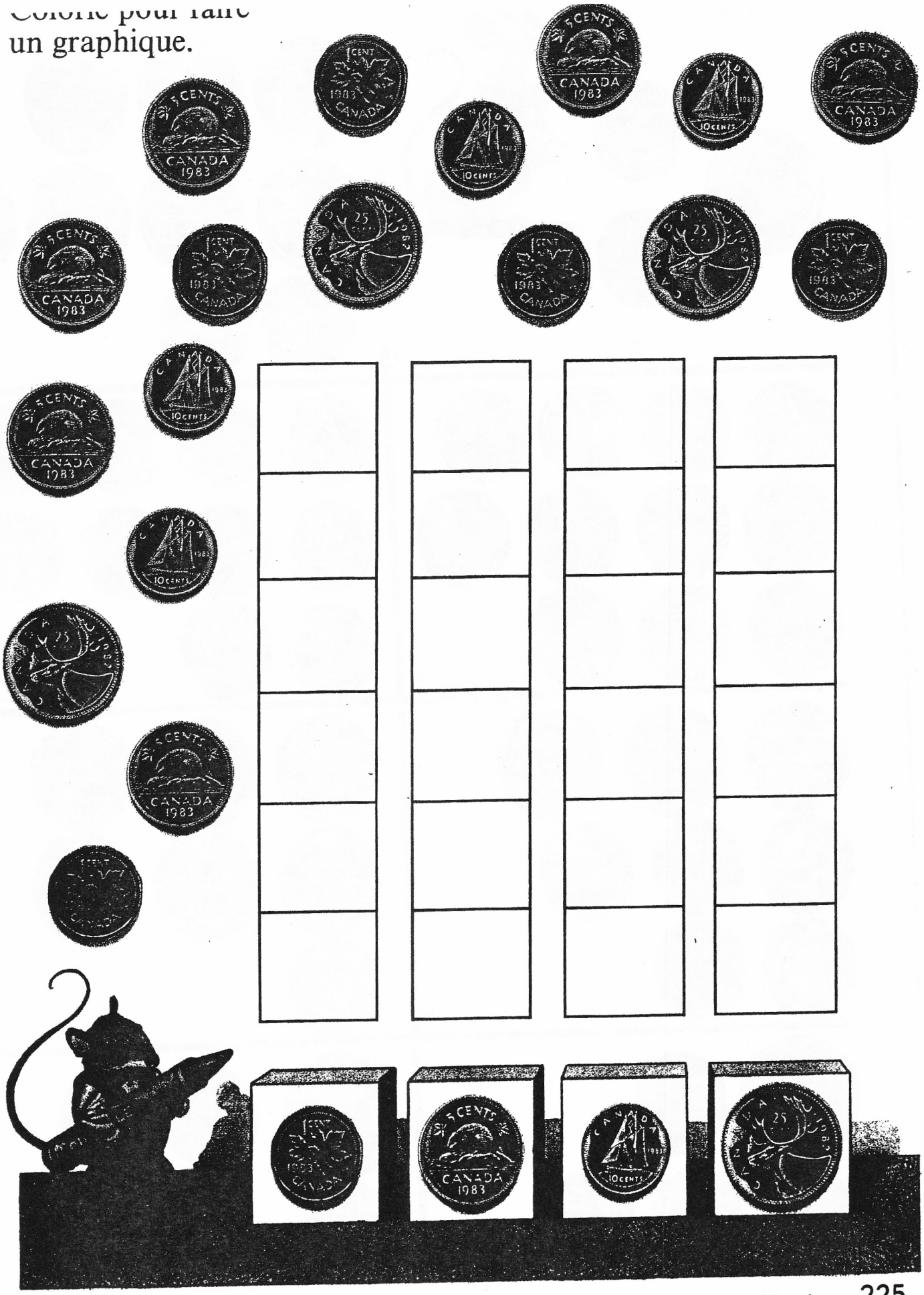

Colorie pour faire un graphique.

Introduction de la pièce de 25 ¢; construire un diagramme à bandes.

Combien?

1 pièce de 25 ¢

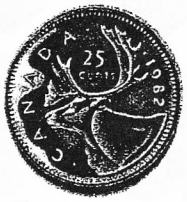

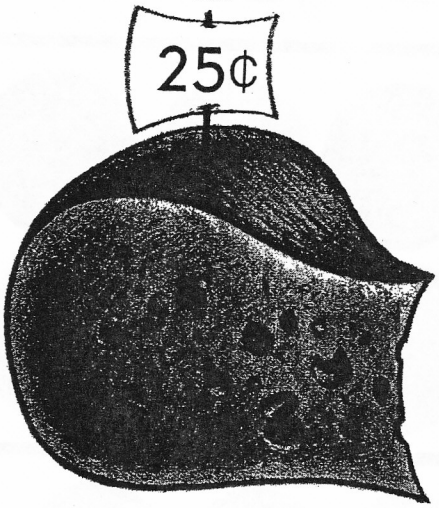

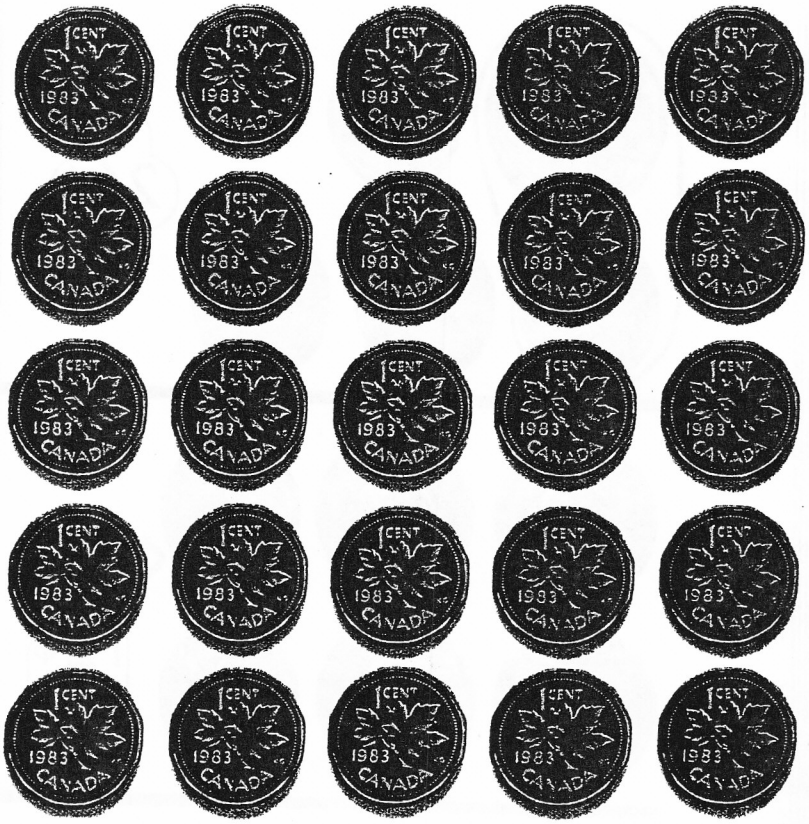

25 pièces de 1 ¢

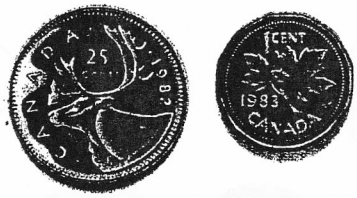

26 ¢

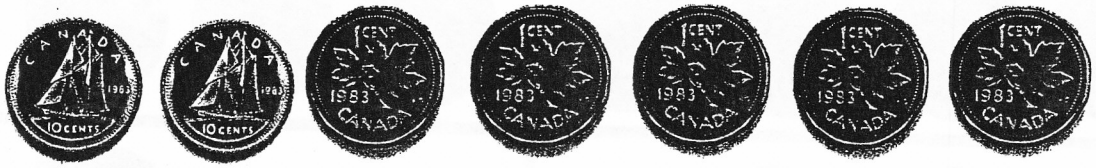

_____ ¢

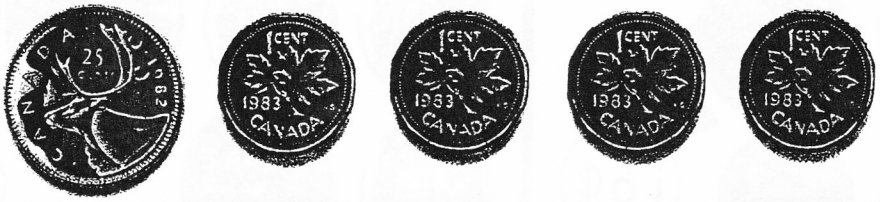

_____ ¢

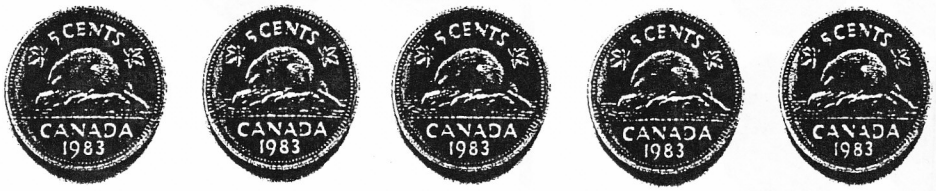

_____ ¢

 Trouver la valeur d'un groupe de pièces de 1 ¢, 5 ¢, 10 ¢, 25 ¢.

UNITÉ 4
ACTIVITÉ 2

Échanger de l'argent

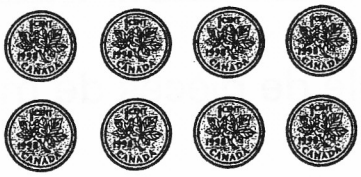

Dessine des pièces de monnaie pour représenter chaque ensemble d'une autre façon.

_____ ¢

_____ ¢

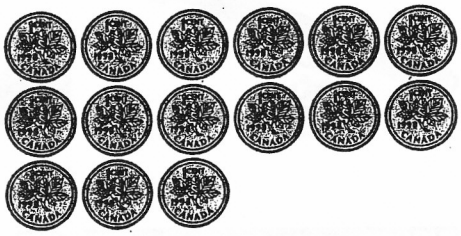

_____ ¢

_____ ¢

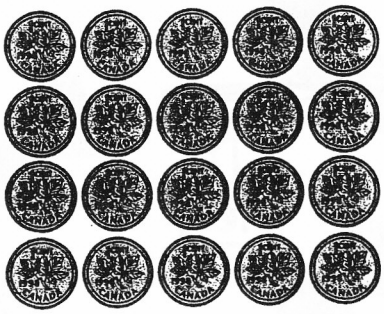

_____ ¢

_____ ¢

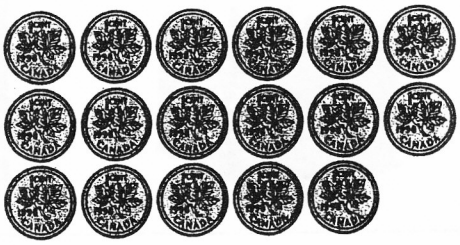

_____ ¢

_____ ¢